Картографический конкурс

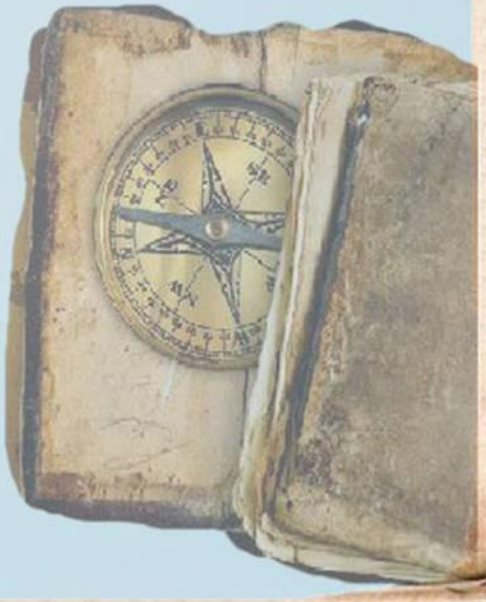

Один из героев Жюля Верна совершил фантастическое путешествие к центру Земли через кратер потухшего вулкана в точке **64° с. ш., 21° з. д.** Скажите, как называется остров, на который поместила вулкан фантазия Жюля Верна.

Этот остров имеет несколько названий: Рапа-Нуи, Вайгу, но чаще его обозначают под другим названием. Найдите его на карте (27° ю. ш., 109° з. д.).

Остров Исландия

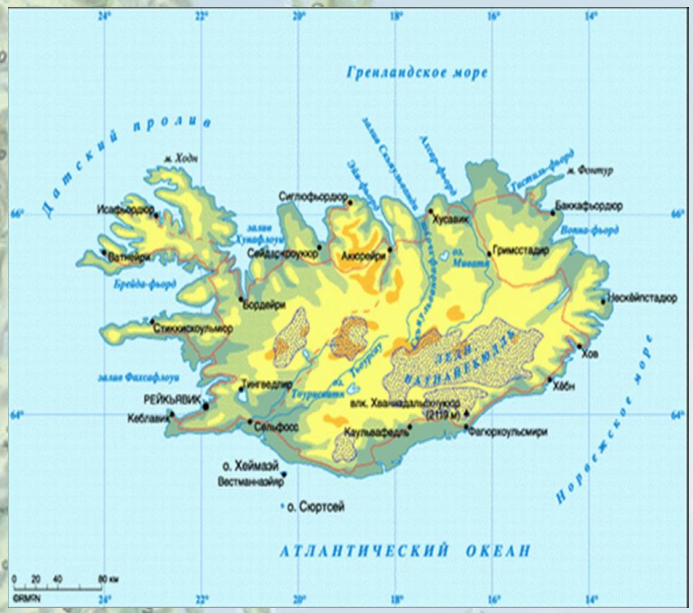

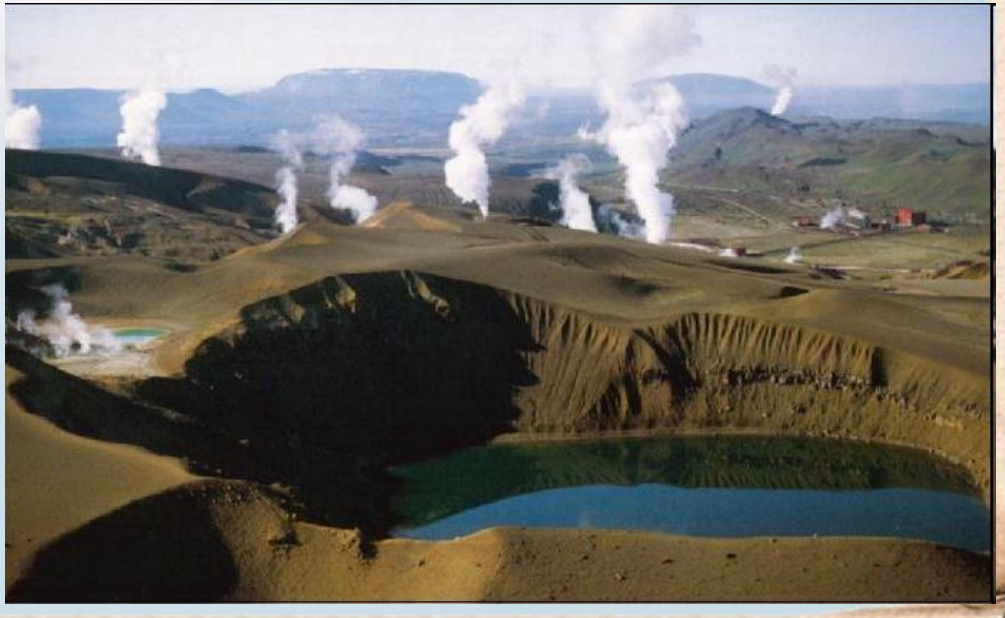

Остров Пасхи

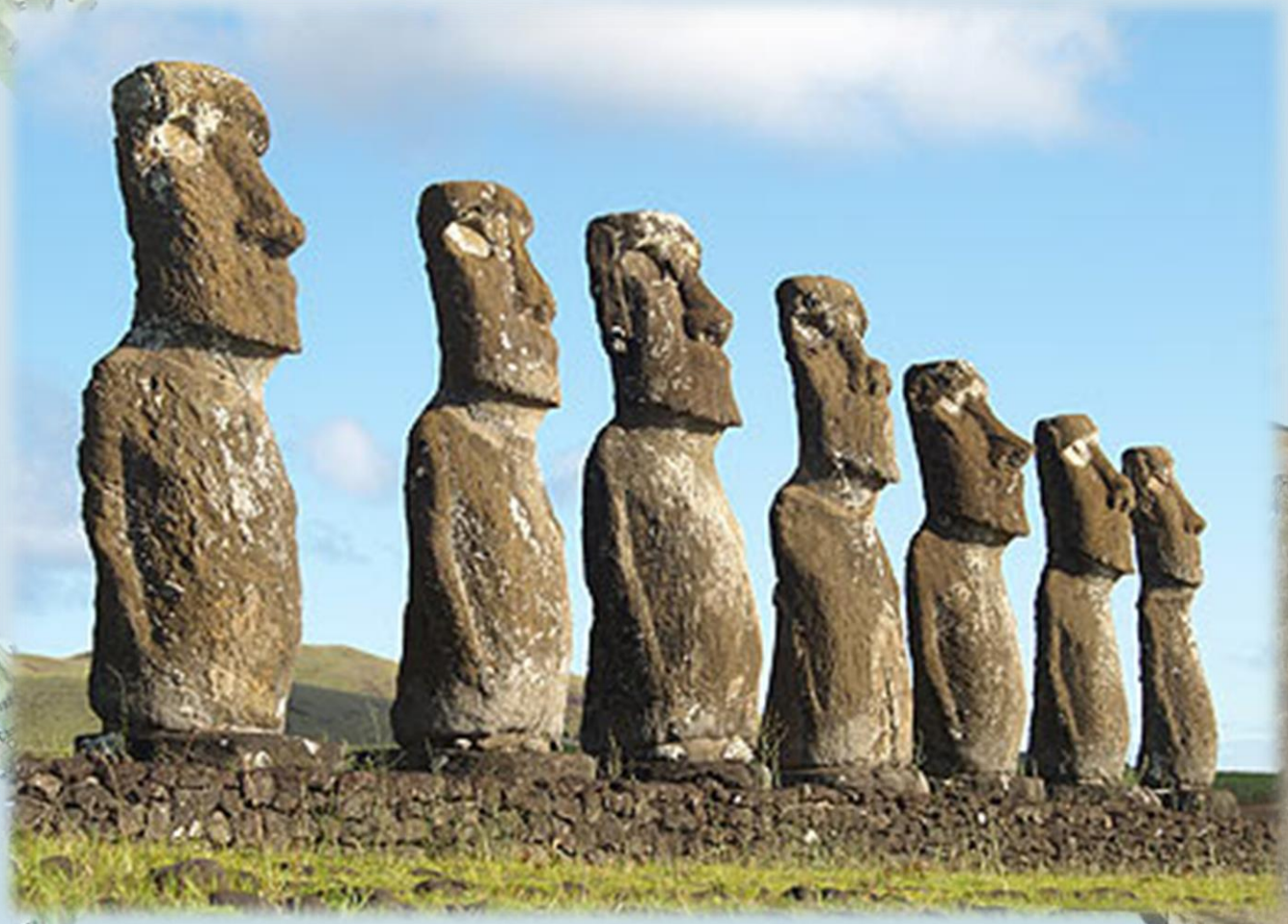

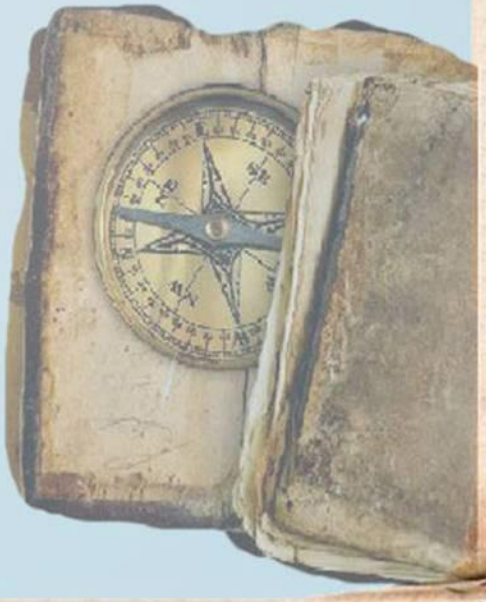

Самый высокий водопад мира низвергается с высоты 1054 м. Укажите его название, если его координаты

6° с. ш., 61° з. д.

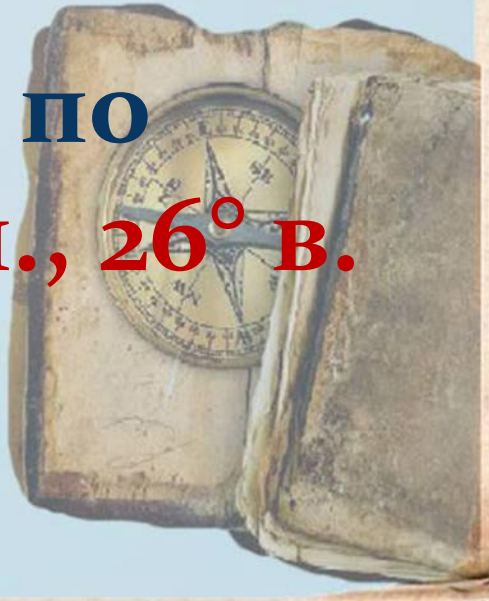

В 1856 г. английский путешественник Давид Ливингстон совершил открытие замечательного объекта.

Найдите его на карте по координатам 18° ю. ш., 26° в. д.

Водопад Анхель

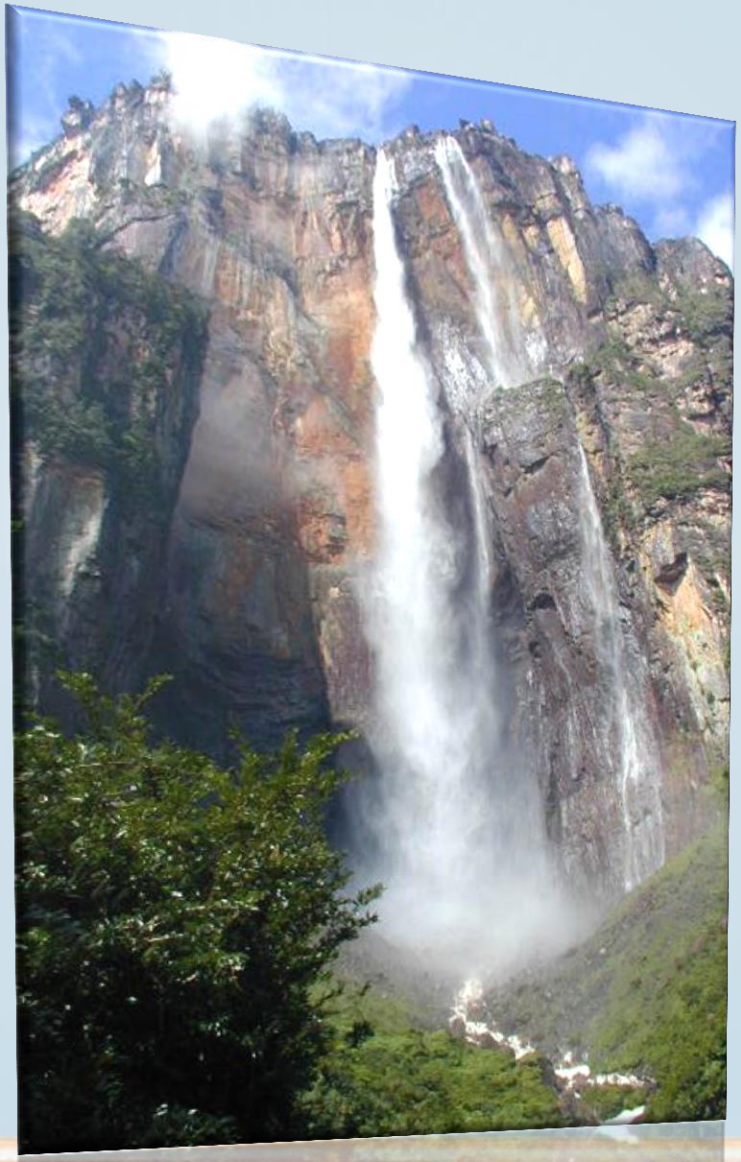

Водопад Виктория

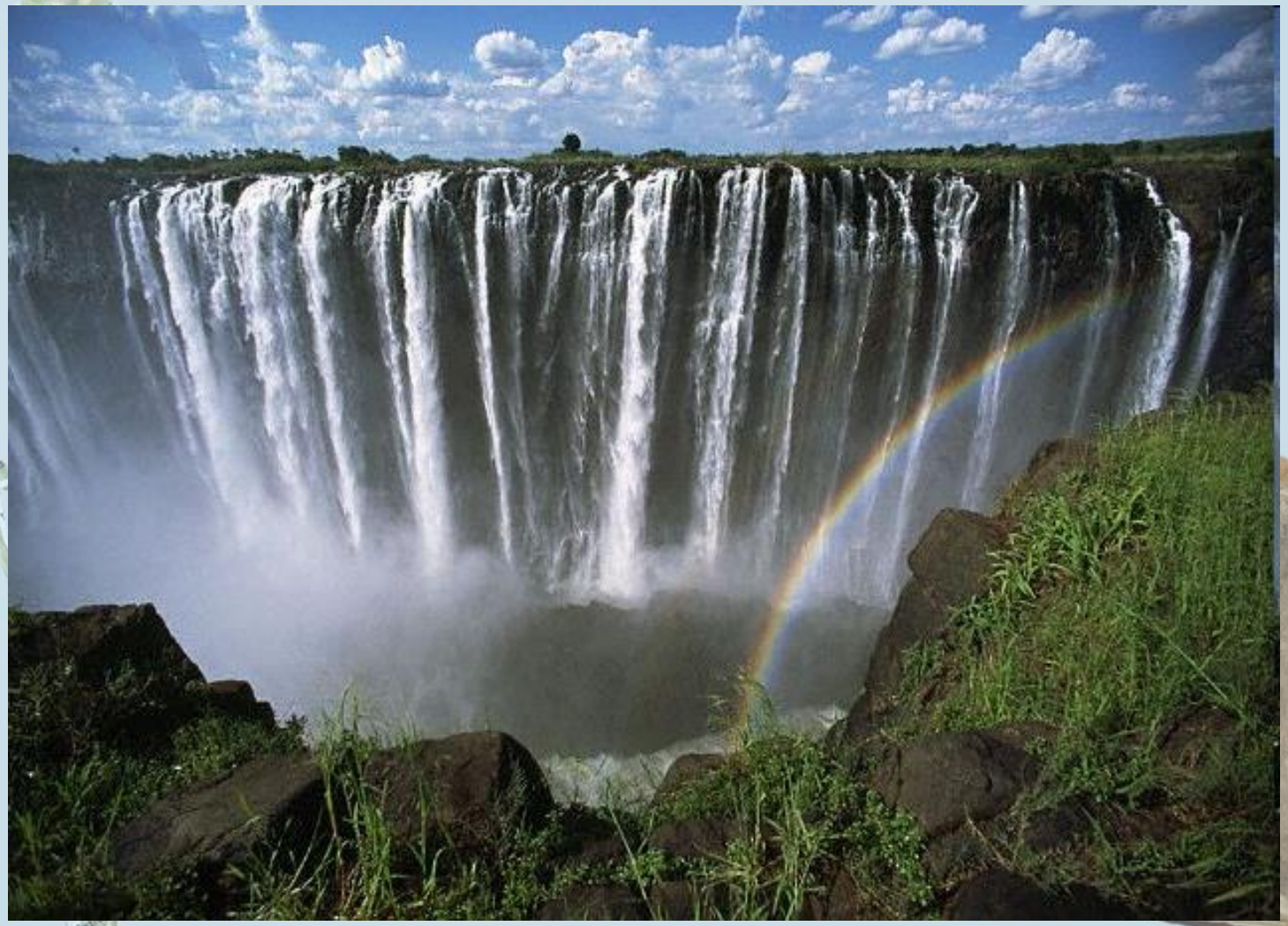

Каким видом транспорта можно быстрее совершить «кругосветное» путешествие (с возвращением в точку отправления):

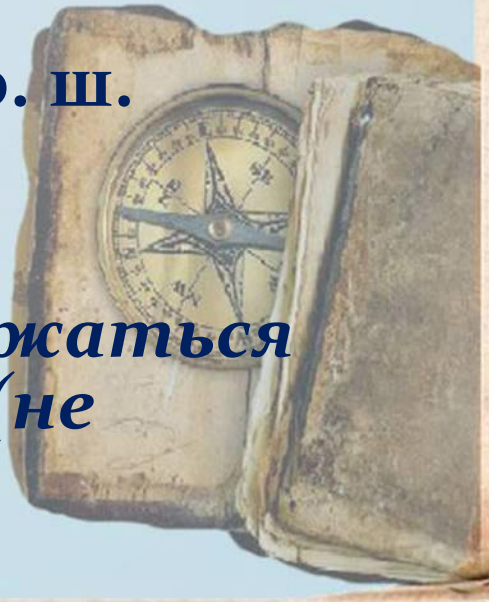

A. самолетом по экватору (средняя скорость 800 км/ч),
B. на морском судне по 60° ю. ш. (средняя скорость 40 км/ч) или
C. на собачьих упряжках по 80° ю. ш. (средняя скорость 30 км/ч).

- *Сколько времени будет продолжаться каждое из этих путешествий (не учитывая остановок)?*